4. Sınıf Fen Bilimleri 6. Ünite Testi Çöz

1. "Varlıklar canlı ve cansız olmak üzere ikiye ayrılırlar."

Buna göre aşağıdakilerden hangisi cansız varlıktır?

A) Ağaç
B) Böcek
C) İnsan
D) Toprak

Cevap :

2. **Aşağıda verilen olaylardan hangisini hem canlı hem de cansız varlıklar gerçekleştirebilir?**

A) Beslenme
B) Hareket
C) Uyartılara tepki verme
D) Solunum

Cevap : B

3. **Aşağıda verilenlerden hangisi doğurarak çoğalır?**

A)

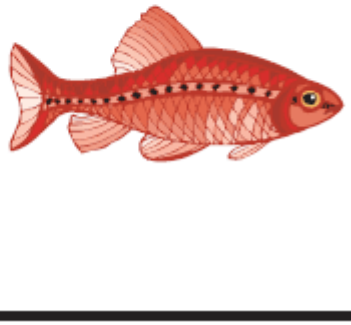

Balık

B)

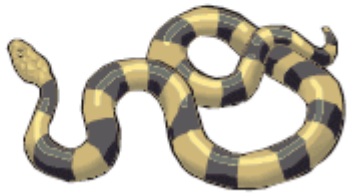

Yılan

C)

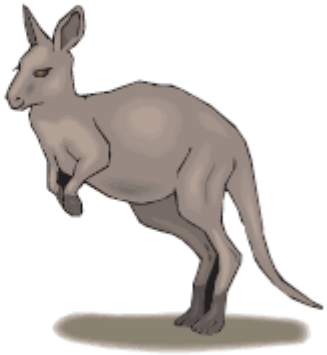

Kanguru

D)

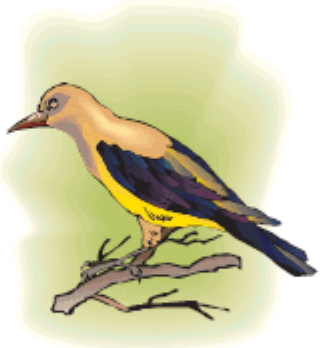

Kuş

Cevap : C

4. **Aşağıda verilen varlıklardan hangisi uyku halindeki canlılara örnek <u>değildir</u>?**

A)

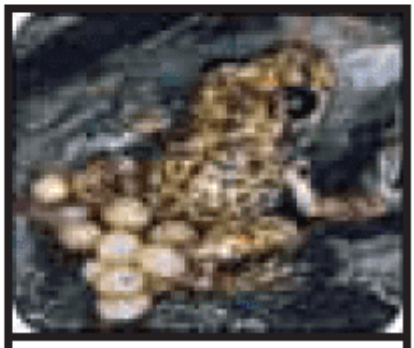

Kurbağa yumurtası

B)

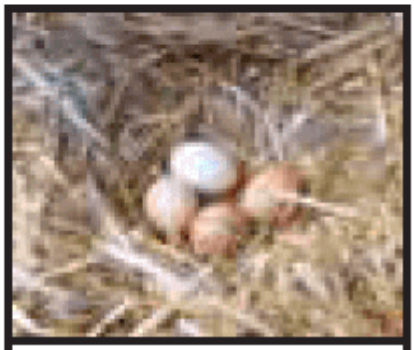

Tavuk yumurtası

C)

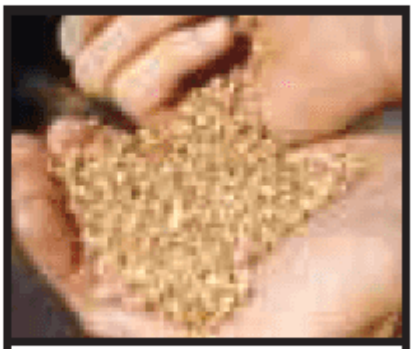

Buğday tohumu

D)

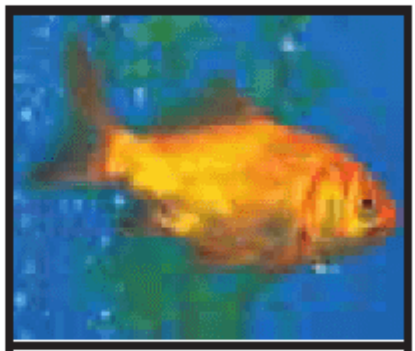

Balık

Cevap : C

5. **Gözle görülemeyecek kadar küçük canlıları aşağıda verilen araçlardan hangisiyle gözlemleriz?**

A)

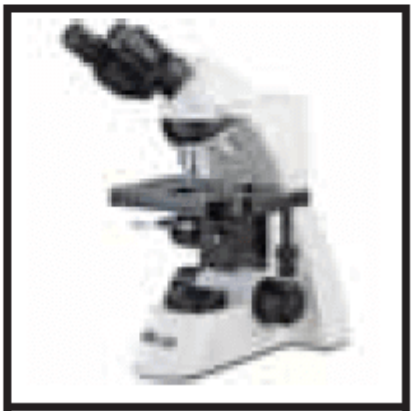

Mikroskop

B)

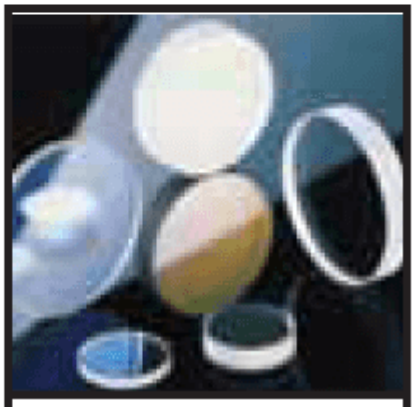

Mercek

C)

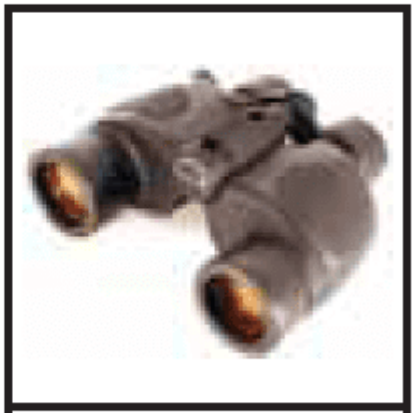

Dürbün

D)

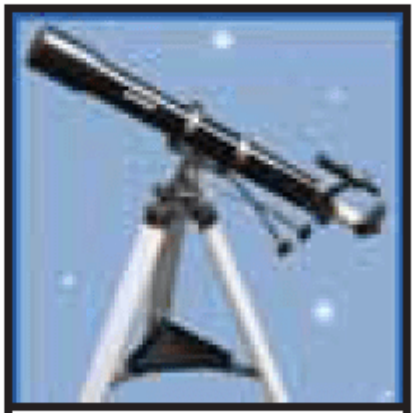

Teleskop

Cevap : A

6.

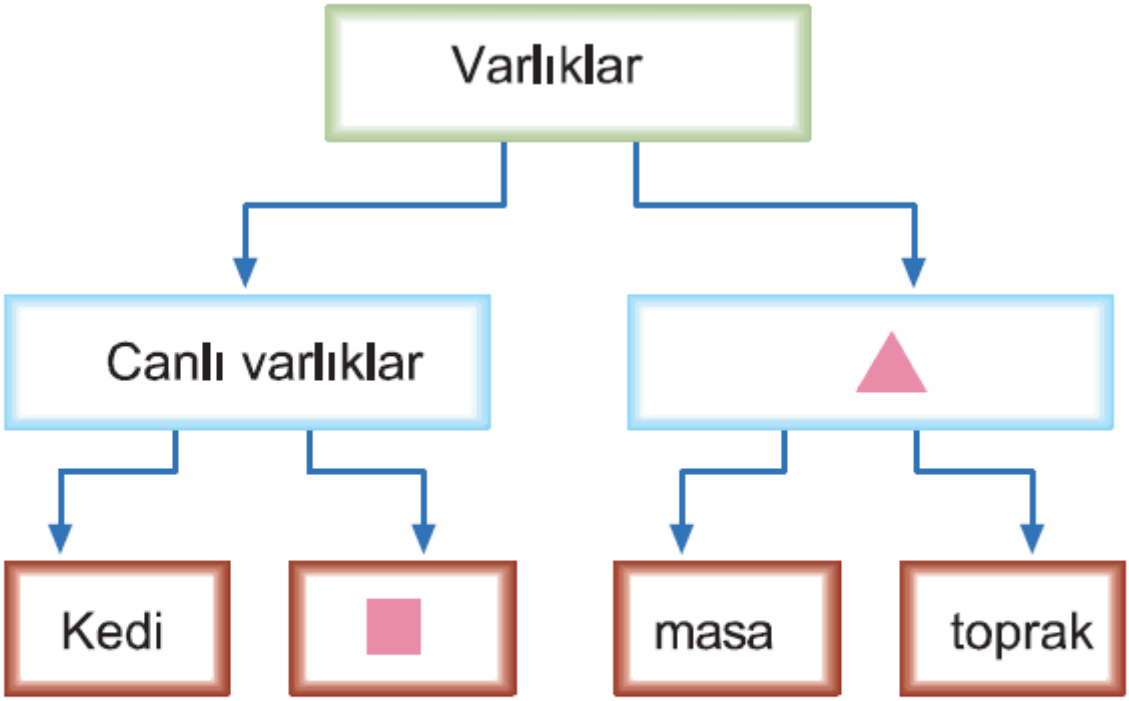

Yukarıda verilen kavram haritasında ■ ve ▲ sembolleri yerine aşağıdakilerden hangisi gelmelidir?

	■	▲
A)	Kuş	Uyku halindeki varlıklar
B)	Ağaç	Cansız varlıklar
C)	Bitki	Gözle görülmeyen varlıklar
D)	Taş	Cansız varlıklar

Cevap : B

7.

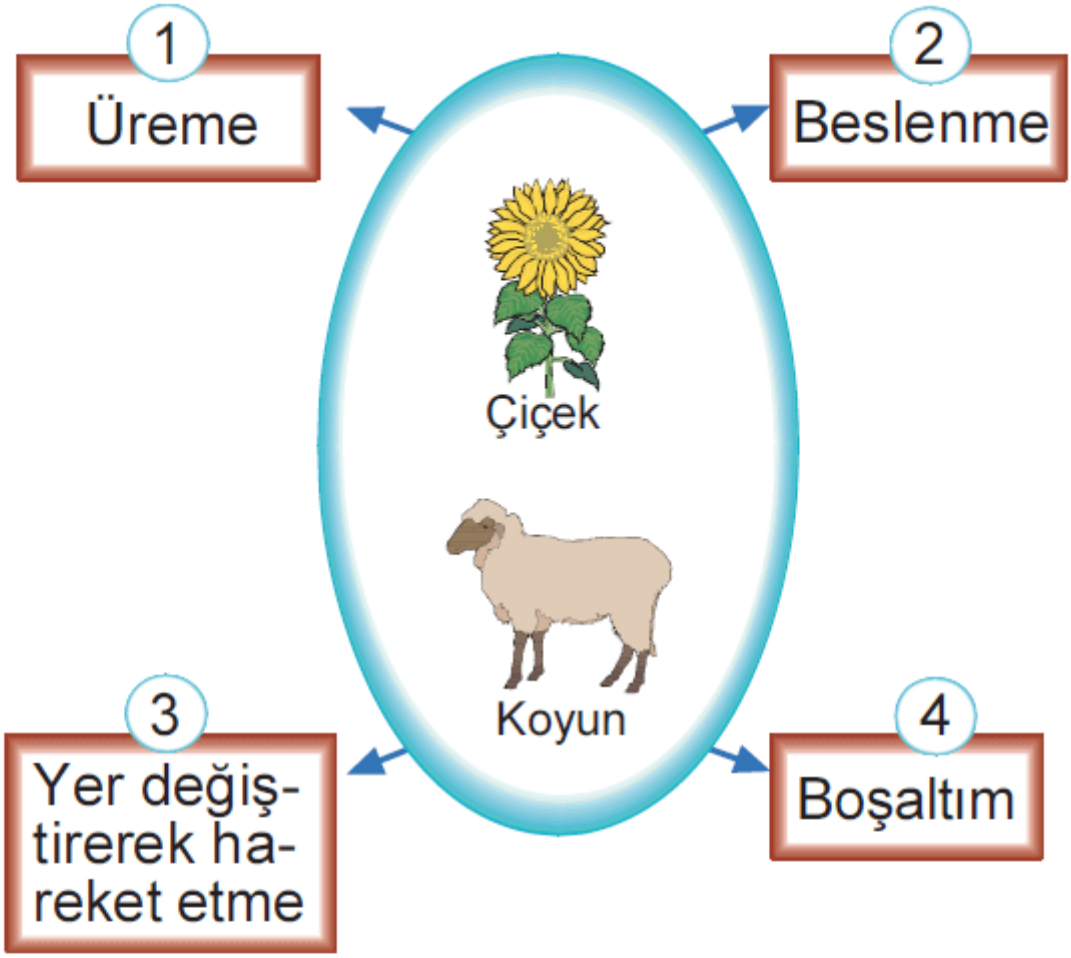

Resimdeki canlıların ortak özelliklerinden bazıları verilmiştir.

Bu ortak özelliklerden hangisi <u>yanlış</u> verilmiştir?

A) 1 B) 2 C) 3 D)4

Cevap : C

8. **Aşağıda verilen canlılardan hangisinin yaşam alanı kutup bölgesidir?**

A)

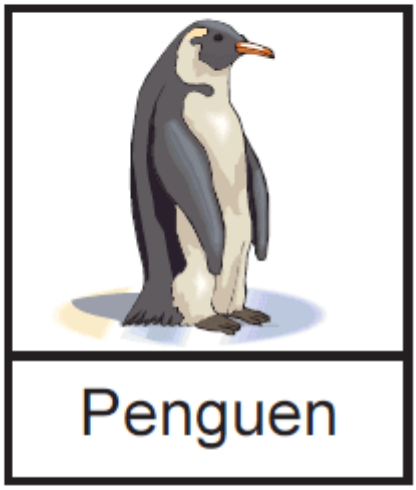

B)

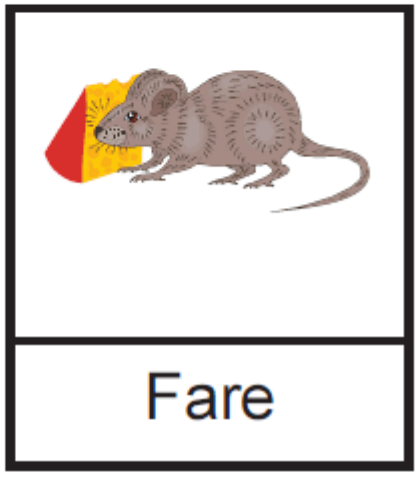

C)

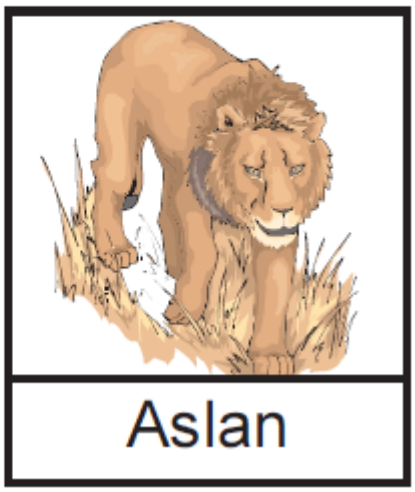

D)

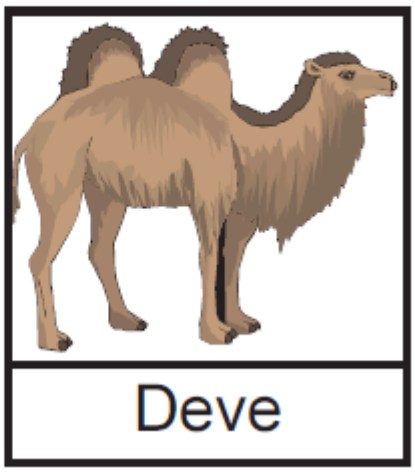

Cevap : A

9. Çevremizi temiz tutmak için aşağıda verilen davranışlardan hangisini yapmak yanlış olur?

A) Park, bahçe ve piknik alanlarını temiz kullanmalıyız.
B) Etrafa çöp atmamalıyız.
C) Odun, kömür gibi yakıtları tercih etmeliyiz.
D) Çevremizdeki ormanlık alanları tahrip etmemeliyiz.

Cevap : C

10. **Okul bahçesindeki bir taşın altı aşağıda verilen canlılardan hangisinin yaşam alanı olamaz?**

A)

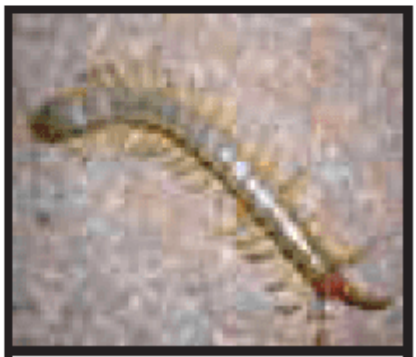

Kırk ayak

B)

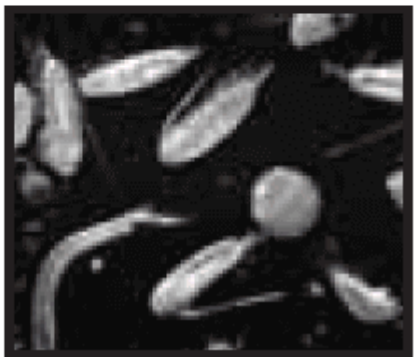

Mikroskobik canlı

C)

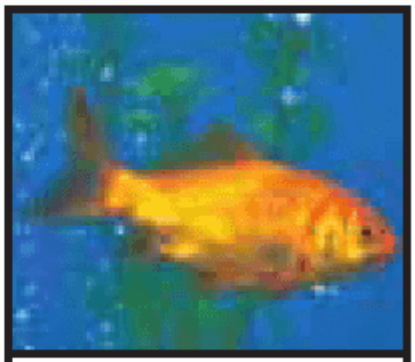

Balık

D)

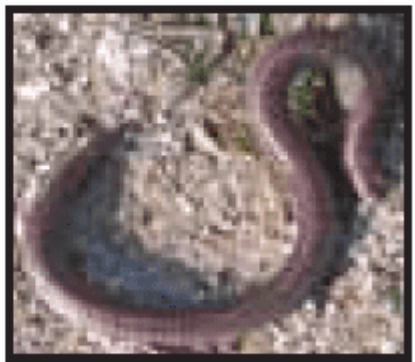

Solucan

Cevap : C

Online Test Çöz

Pdf İndir