3. Sınıf Matematik Doğru Çeşitleri ve Doğruların Durumları Testi Çöz

1) "İki doğru birbirine paralel olabilir." ifadesinin modelle gösterimi aşağıdakilerden hangisidir?

A)

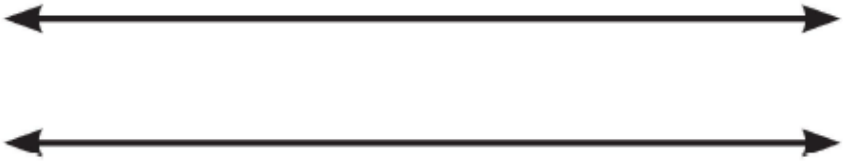

B)

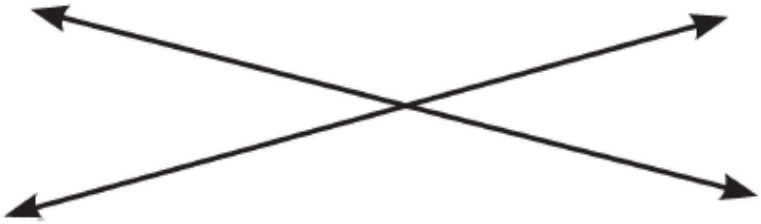

C)

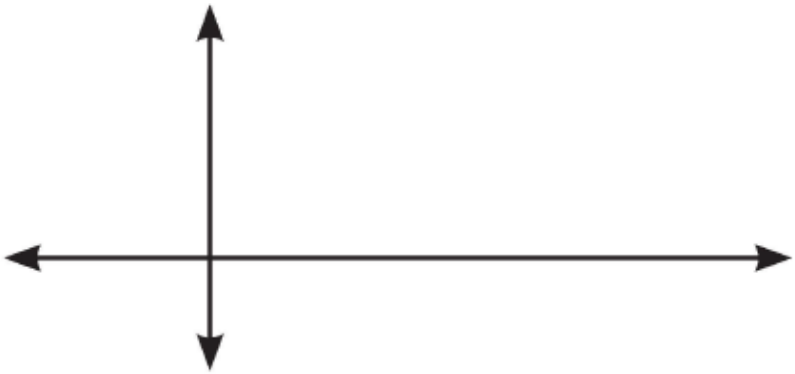

Cevap : A

2)

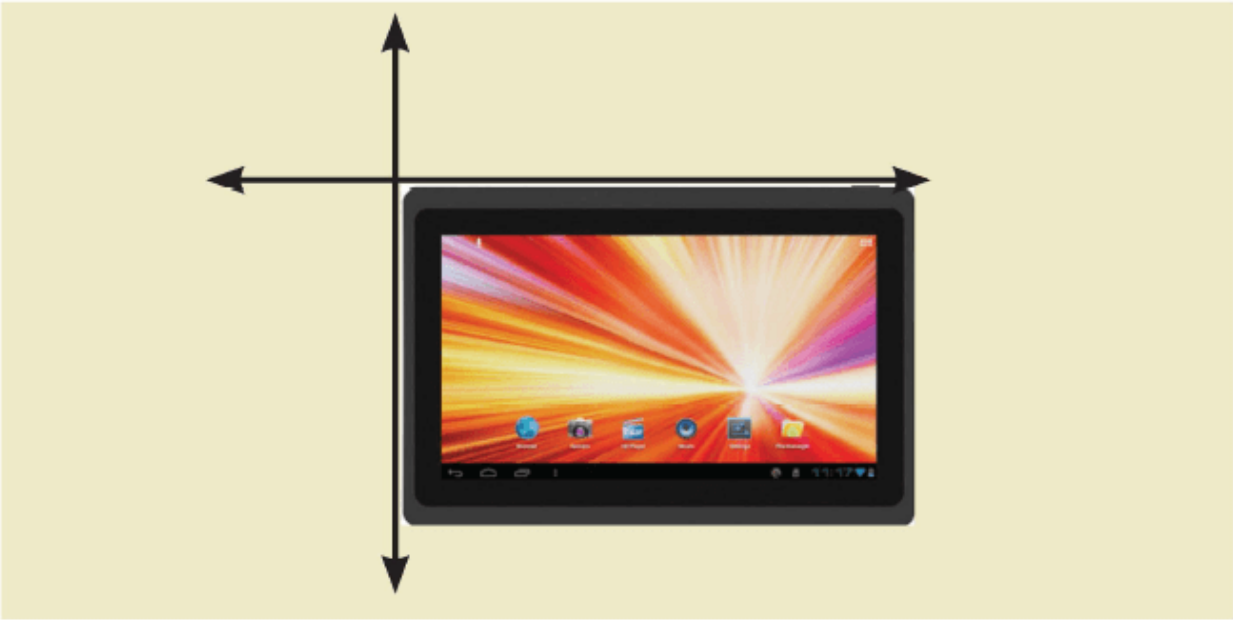

Yukarıdaki resimde doğruların birbirine göre durumu aşağıdakilerden hangisidir?

A) Kesişen doğrulardır.
B) Paralel doğrulardır.
C) Dik doğrulardır.

Cevap : A

3)

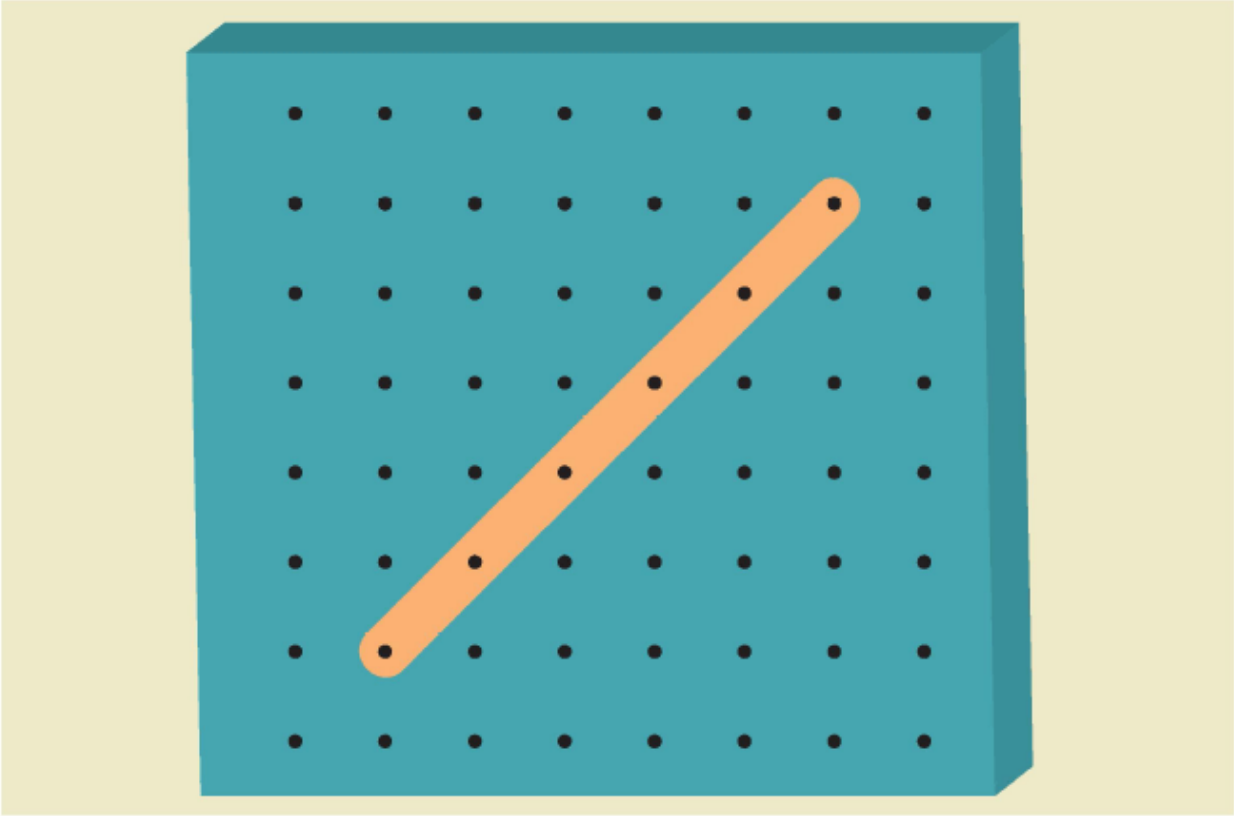

Yukarıdaki geometri tahtasında verilen doğru modelinin çeşidi aşağıdakilerden hangisidir?

A) Yatay doğru
B) Eğik doğru
C) Dikey doğru

Cevap : B

4) Aşağıdakilerden hangisinde cetvel yatay doğru modeli oluşturur?

A)

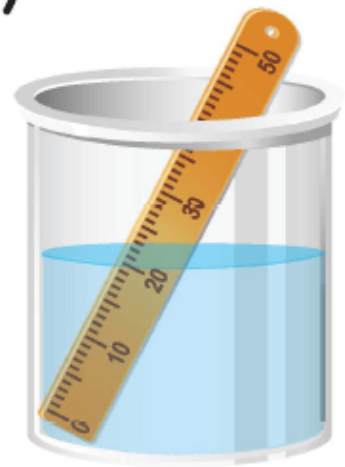

B)

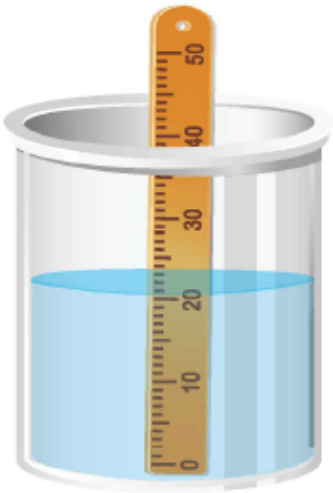

C)

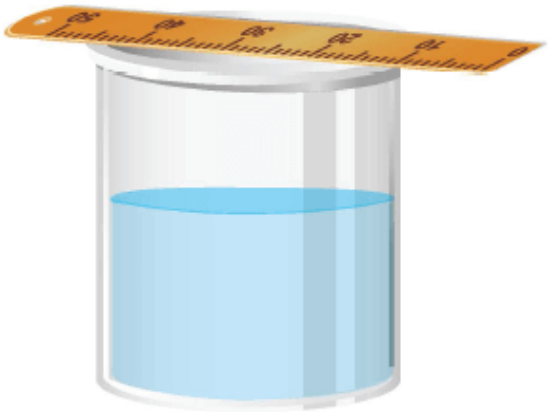

Cevap : C

5)

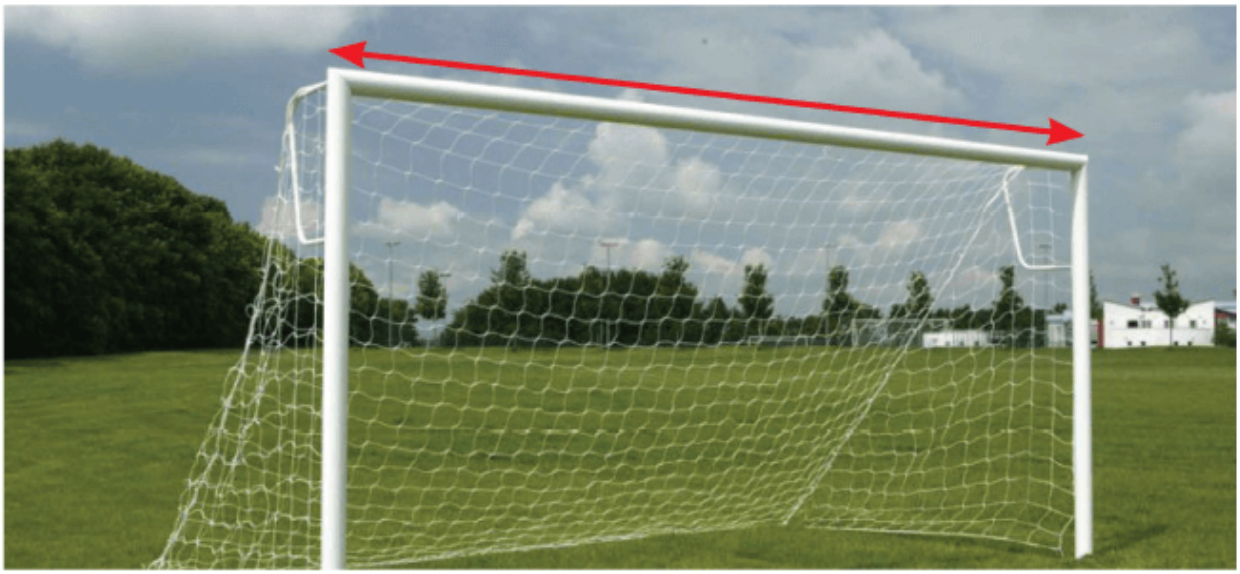

Yukarıdaki üst kale direğinin yere göre konumu aşağıdakilerden hangisidir?

A) Yatay doğru
B) Eğik doğru
C) Dikey doğru

Cevap : A

6)

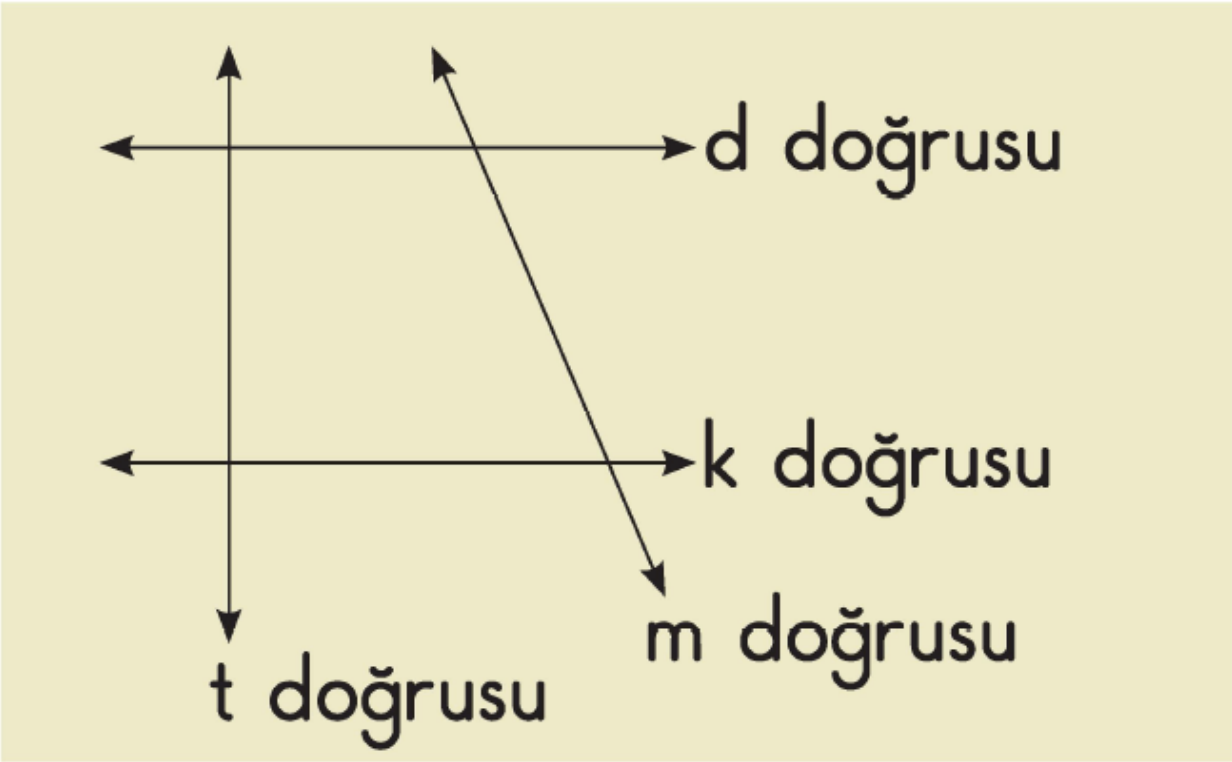

Yukarıda verilen doğrular için aşağıdakilerden hangisi yanlıştır?

A) d ve k doğruları birbirine paraleldir.

B) m doğrusu, d ve k doğruları ile kesişmektedir.

C) t doğrusu, m doğrusu ile dik olarak kesişmektedir.

Cevap : C

Online Test Çöz

Pdf İndir