3. Sınıf Matematik Üçgen, Kare, Dikdörtgen ve Çember Testi Çöz

1) Köşesi ve açısı olmayan geometrik şekil aşağıdakilerden hangisidir?

A) 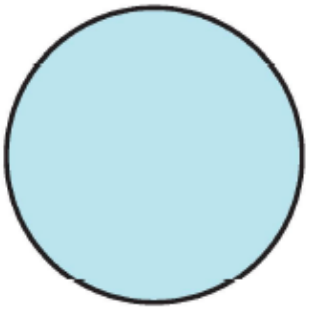

B) 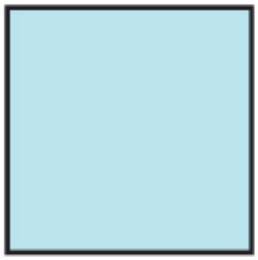

C) 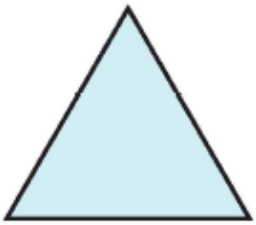

Cevap : A

2) Dikdörtgen için aşağıdaki ifadelerden hangisi **yanlıştır**?

A) Dört köşesi vardır.

B) Bütün açıları dik açıdır.

C) Bütün kenarları aynı uzunluktadır.

Cevap : C

3)

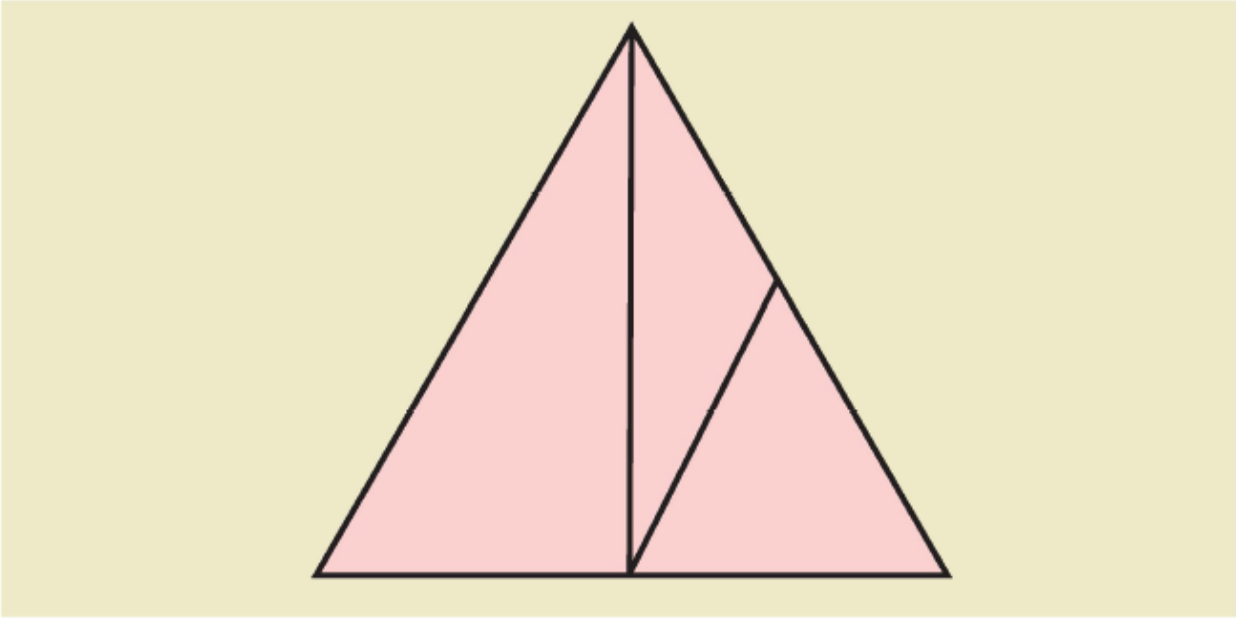

Yukarıdaki şekilde kaç tane üçgen vardır?

A) 4 B) 5 C) 6

Cevap : B

4)

- Dört köşesi vardır.
- Kısa ve uzun kenarları vardır.
- Bütün açıları diktir.

Özellikleri yukarıda verilen geometrik şekil aşağıdakilerden hangisidir?

A) Kare

B) Üçgen

C) Dikdörtgen

Cevap : C

5)

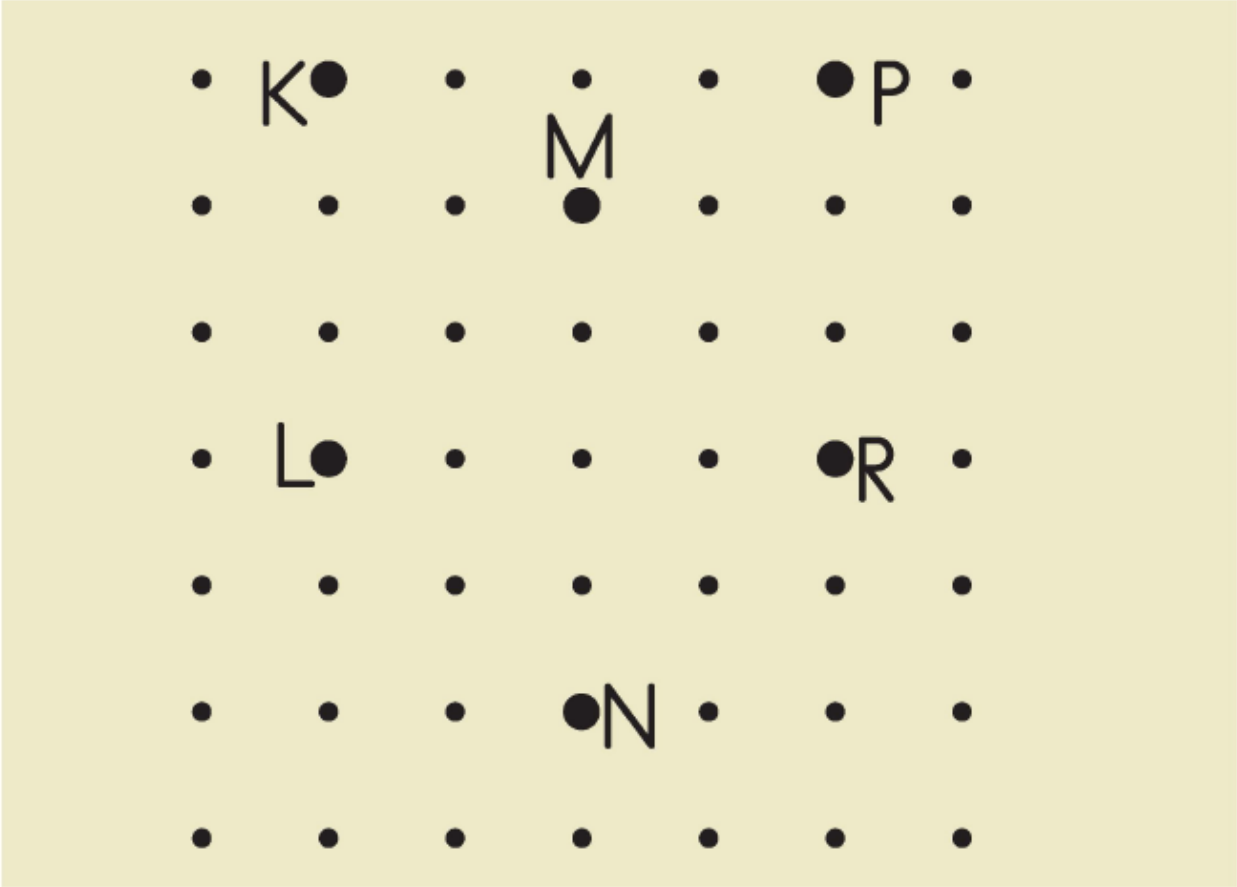

Yukarıdaki noktalı kağıtta verilen noktalardan hangileri birleştirilirse bir kare elde edilir?

A) K, L, R, P

B) M, L, N, R

C) K, L, N, M

Cevap : B

6) Aşağıdaki cisimlerden hangisinin yüzleri kullanılarak hem dikdörtgen hem de üçgen çizilebilir?

A)

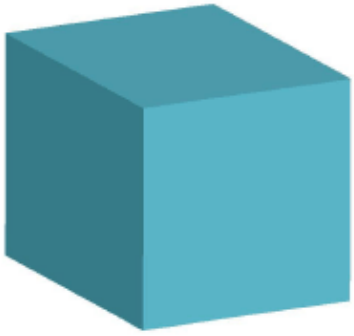

B)

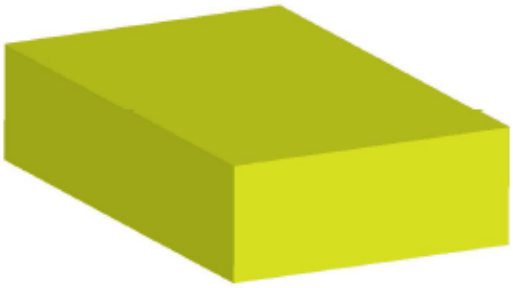

C)

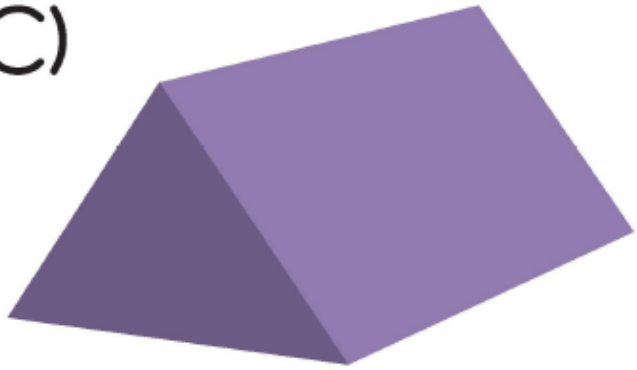

Cevap : C

7)

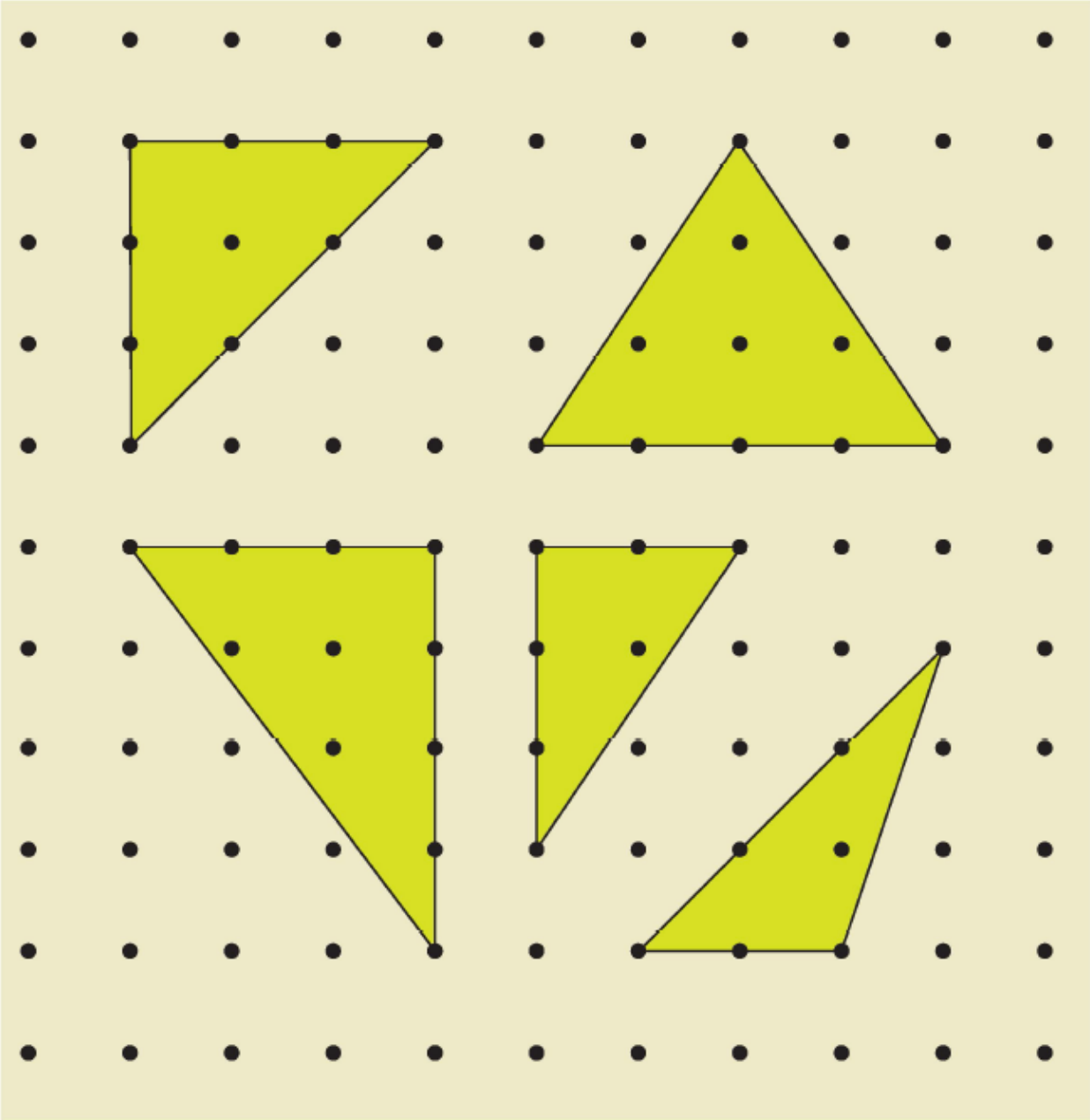

Yukarıdaki noktalı kağıt üzerinde verilen üçgenlerden kaç tanesinin üç açısı da dar açıdır?

A) 1 B) 2 C) 3

Cevap : A

Online Test Çöz

Pdf İndir