1)

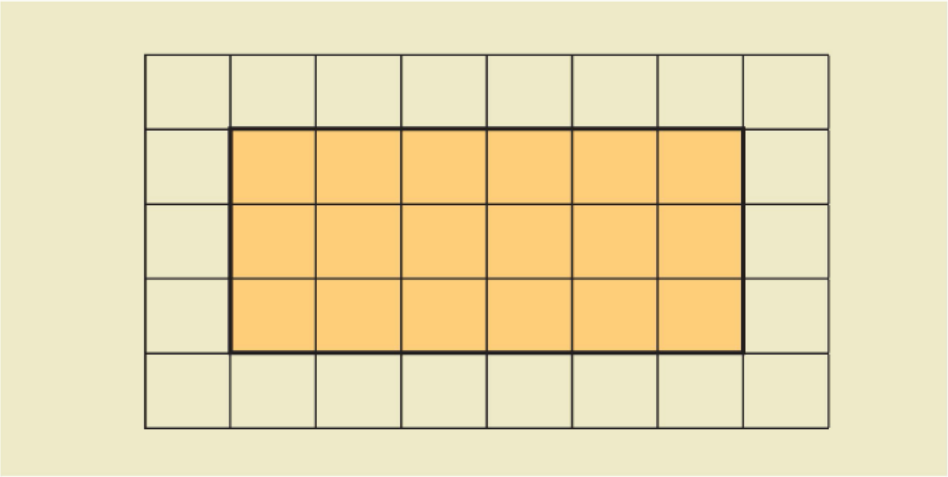

Yukarıdaki kareli kağıt üzerinde verilen boyalı bölgenin alanı kaç adet kareden oluşmuştur?

A) 18 B) 19 C) 21

2)

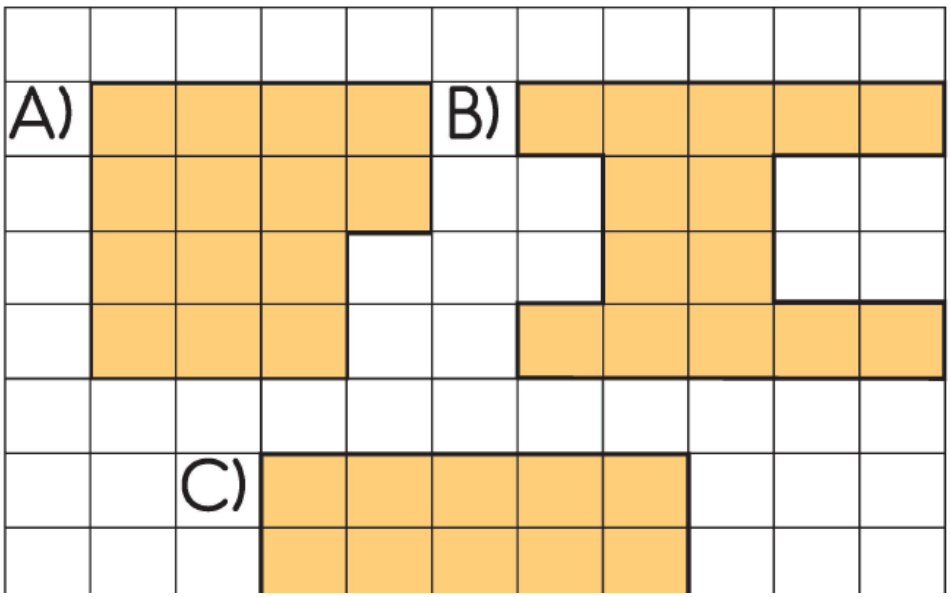

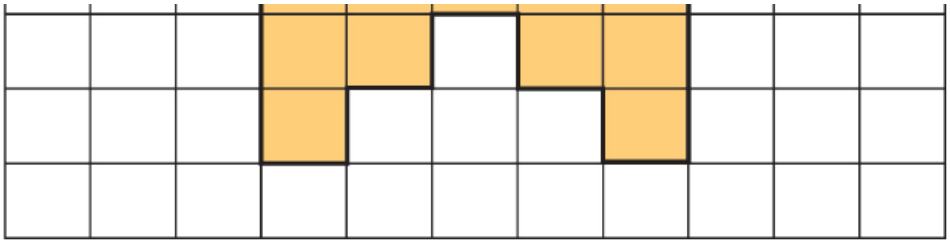

Aşağıdaki kareli kağıt üzerinde verilen şekillerden hangisinin alanı 16 tane kareden oluşmaktadır?

3)

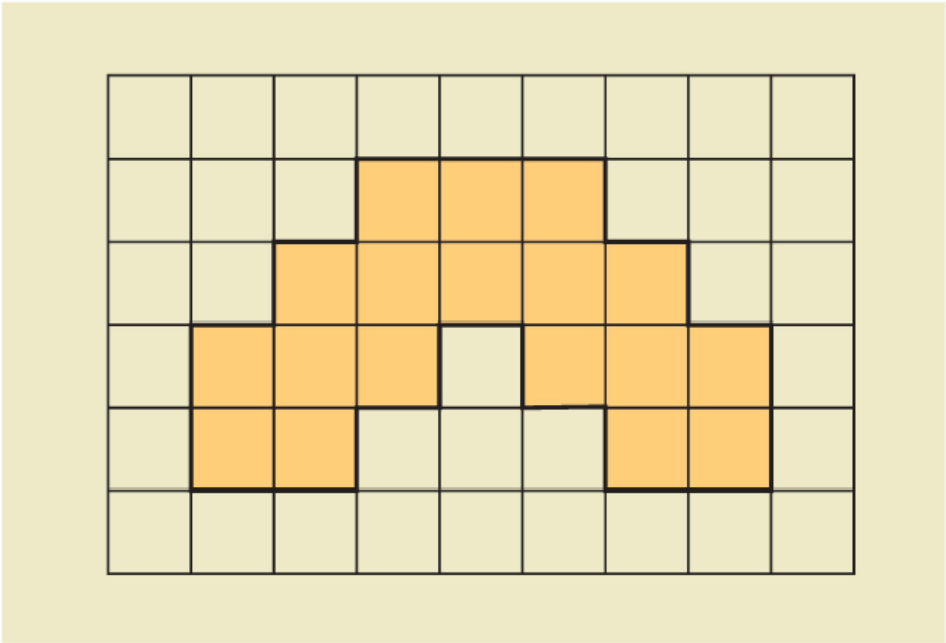

Yukarıdaki kareli kağıt üzerinde verilen boyalı bölgenin alanı kaç adet kareden oluşmuştur?

A) 17 B) 18 C) 19

4) Aşağıdaki noktalı kağıt üzerinde verilen şekillerden hangisinin alanı diğerlerine göre daha büyüktür?

A) 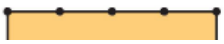 B) 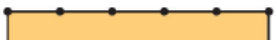

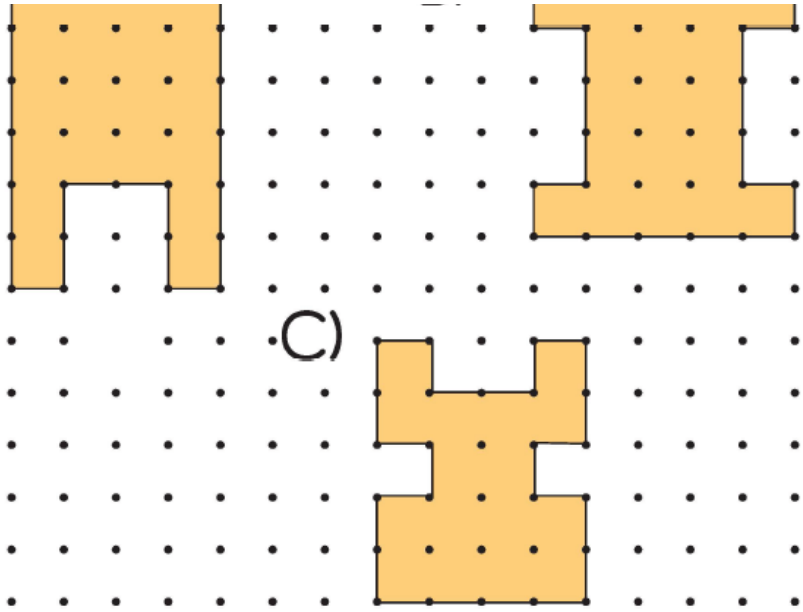

5) Aşağıdaki noktalı kağıtta verilen şekillerden hangisinde 20 tane 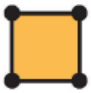 vardır?

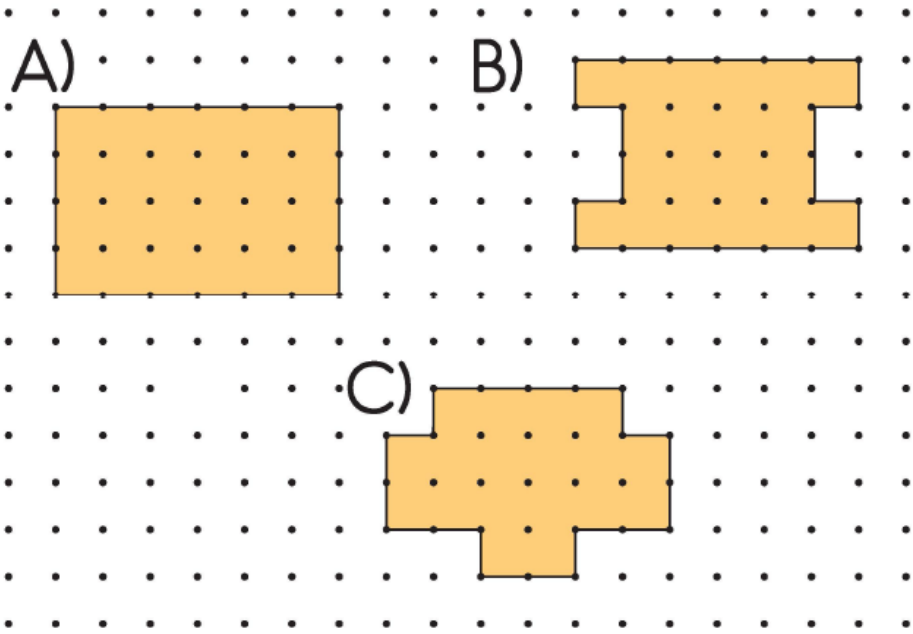

6)

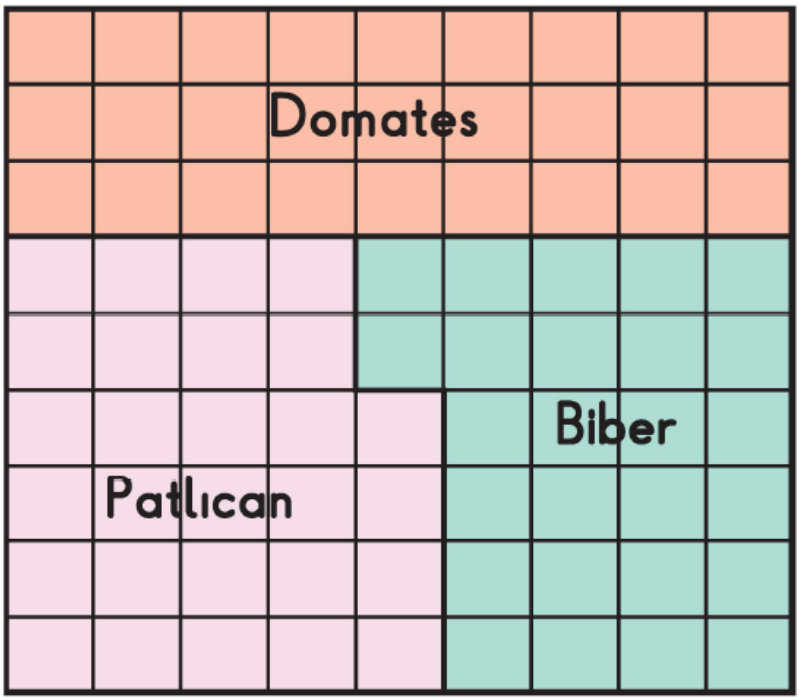

Aşağıdaki karesel bölge şeklindeki bahçede domates, biber ve patlıcan dikili alanlar gösterilmiştir.

Yukarıdaki şekle göre, bahçede **en fazla** alana dikilen ürün hangisidir?

A) Domates B) Biber

C) Patlıcan

www.supersoru.com

Cevaplar :
1)A, 2)C, 3)B, 4)A, 5)B, 6)C,